Recurso 4 Matemáticas 2º

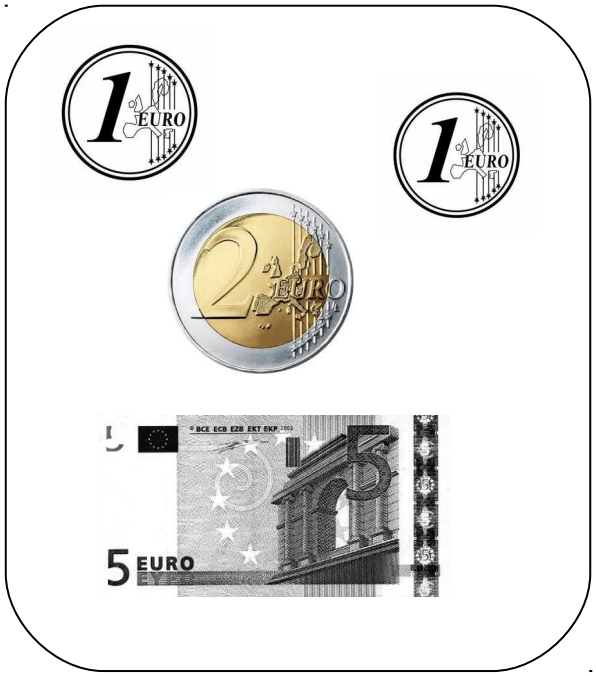

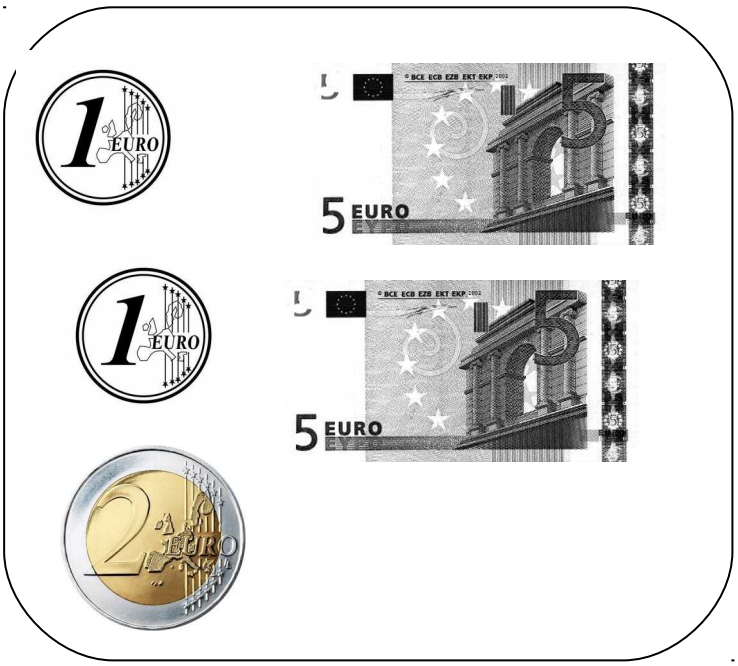

¿Cuánto dinero hay en cada cajita?

_____ _____

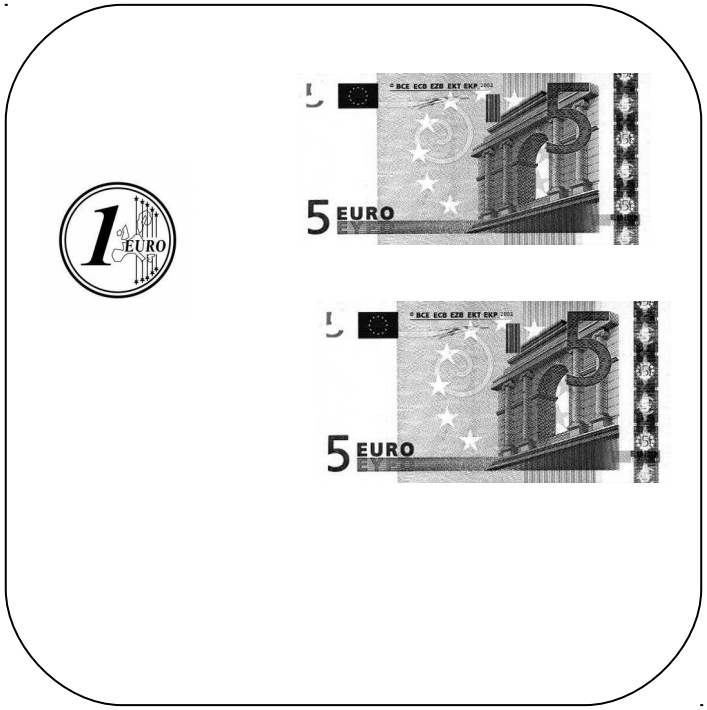

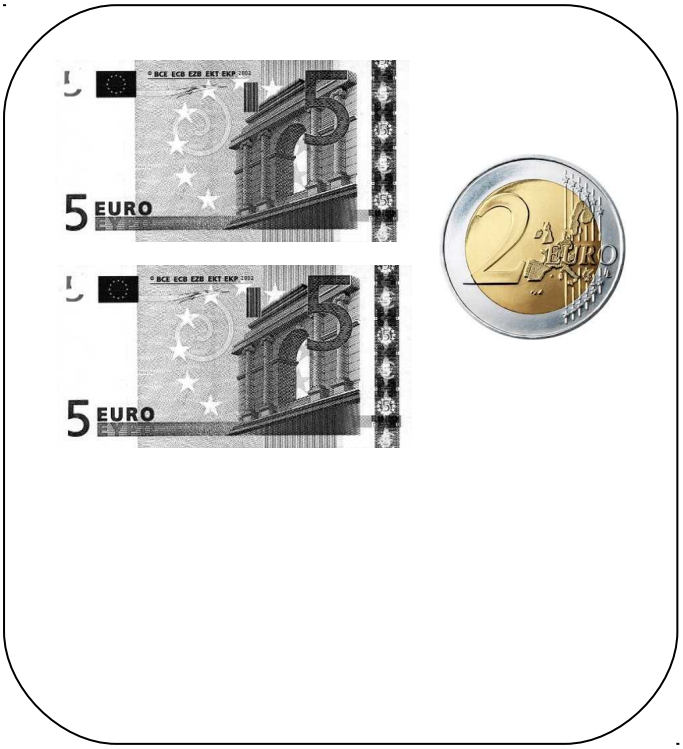

Completa las cajitas con el dinero que deberían tener.

22 euros 30 euros

Completa

	……+…… +……..	quinientos sesenta y nueve
	500 + 7	……
529	……+……+……	…… .
	500 + 40 + 8	……
510		…… .

Escribe el número anterior y posterior

- 264 -	- 500 -
- 410 -	- 329 -
- 108 -	- 283 -

Compré un libro que me costó 12€. Pagué solamente con un billete y cinco monedas. Dibuja los billetes y monedas que utilicé